nombre

curso fecha

ACTIVIDADES: IGUALDADES Y DESIGUALDADES CON BALANZAS Y SÍMBOLOS

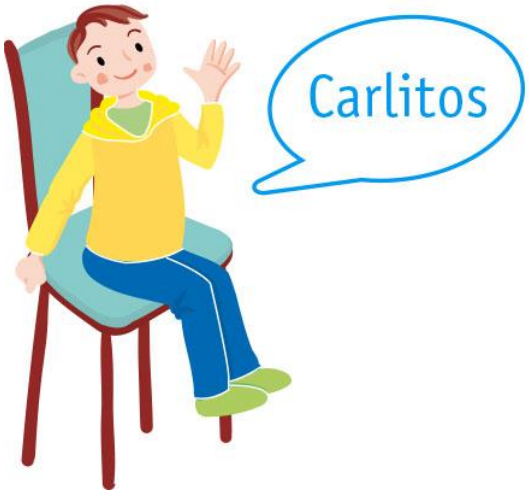

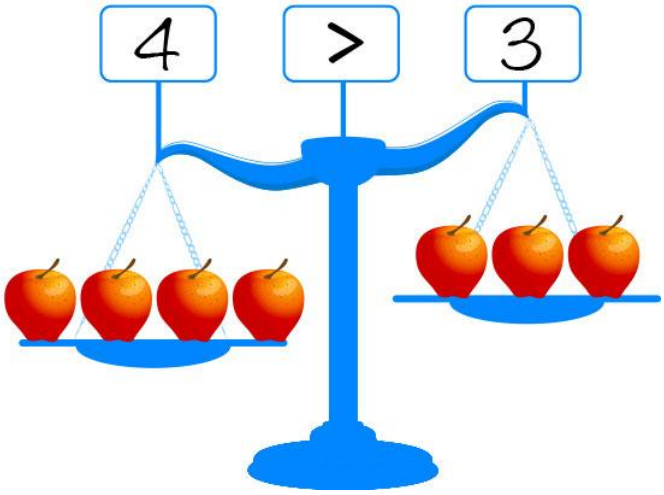

En una balanza equilibrada Carlitos coloca 4 manzanas iguales a un lado y 3 manzanas en el otro. Como 4 manzanas pesan más que 3 manzanas, entonces escribe 4 > 3.

1.

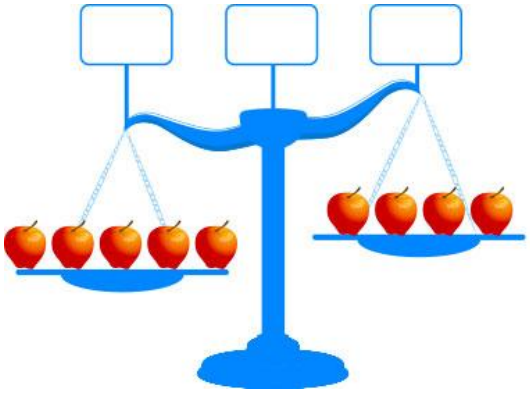

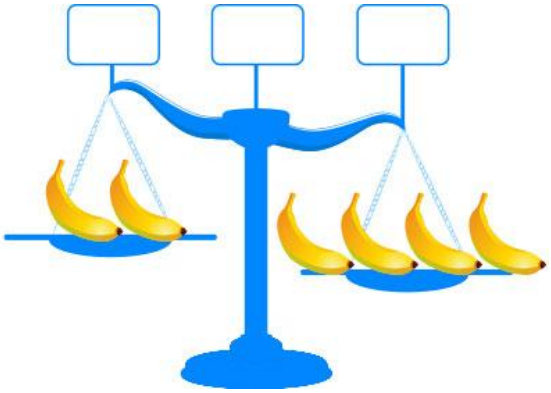

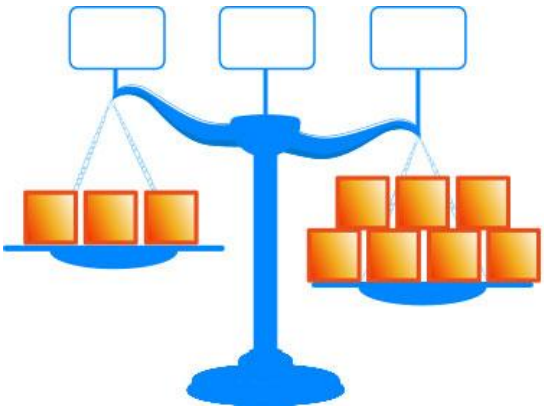

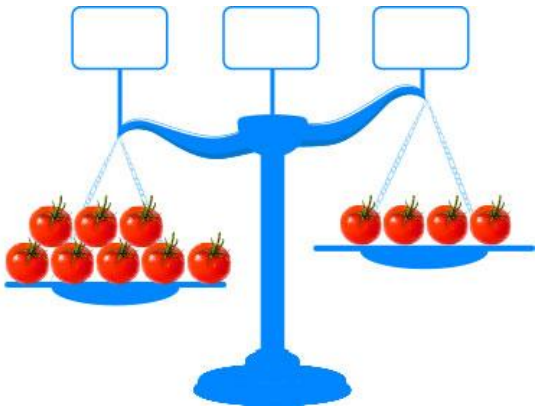

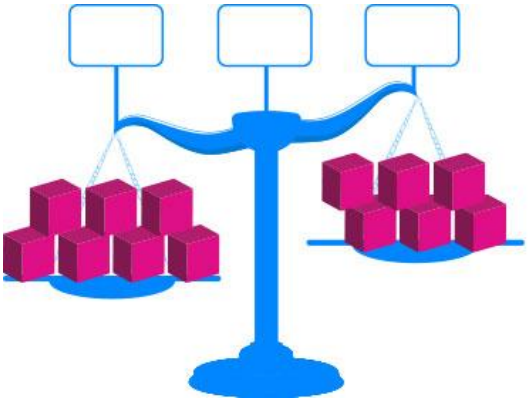

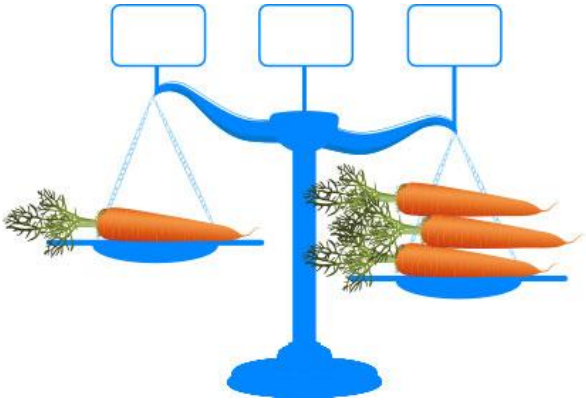

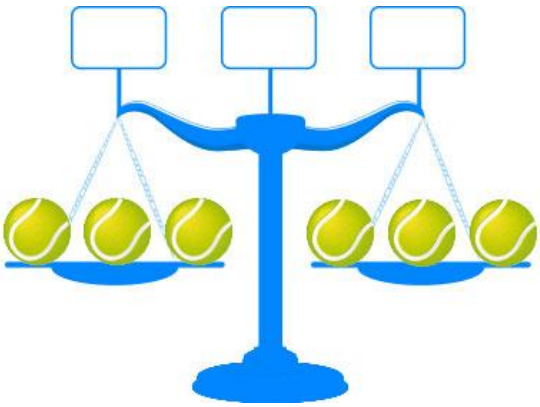

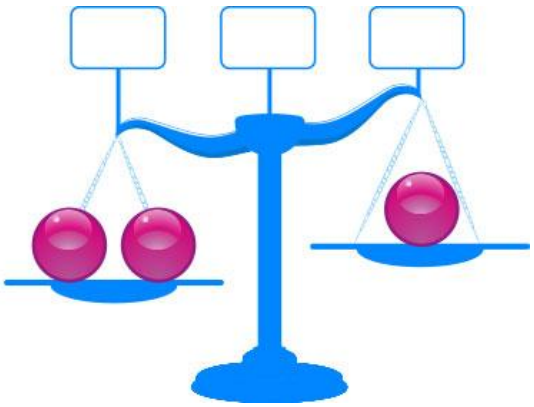

Escribe la cantidad de elementos que hay en cada lado de la balanza y coloca en el recuadro del centro los símbolos <, > o =, tal como muestra el ejemplo.

2.

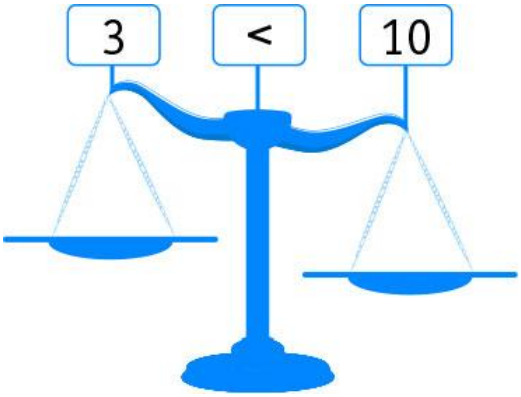

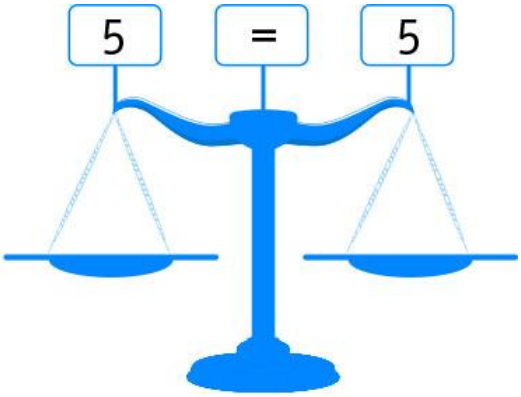

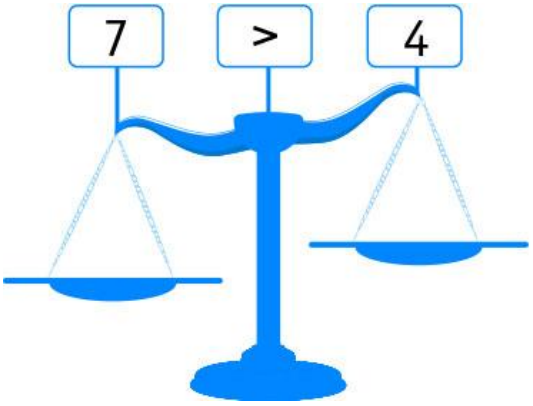

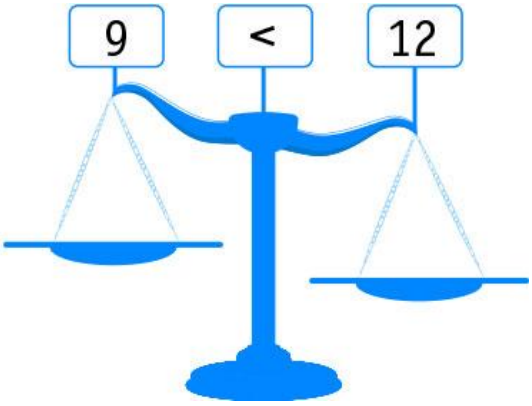

Dibuja objetos sobre las balanzas para que se cumplan las desigualdades:

Elaborado por: Fabiola Sotelo A.