nombre

curso fecha

ACTIVIDADES: INICIO DE INECUACIONES

1.

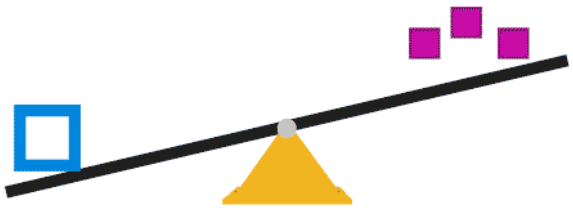

Escriba una inecuación para cada representación. Guíese por el ejemplo:

Inecuación:

$x > 3$

a)

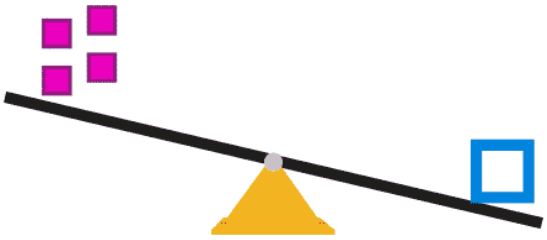

Inecuación:

b)

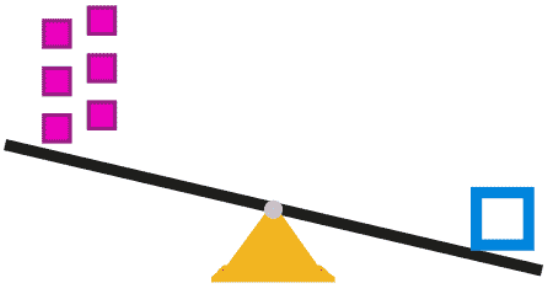

Inecuación:

c)

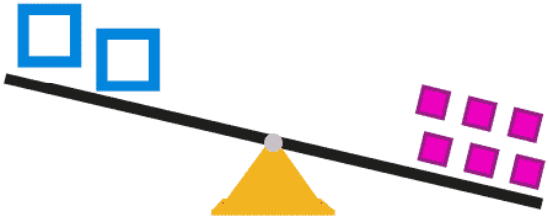

Inecuación:

d)

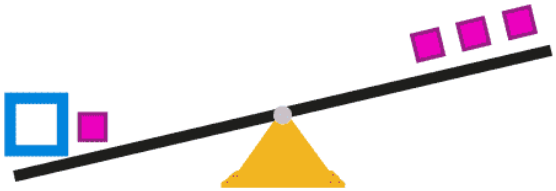

Inecuación:

e)

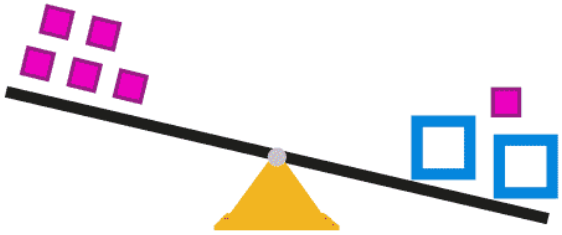

Inecuación:

f)

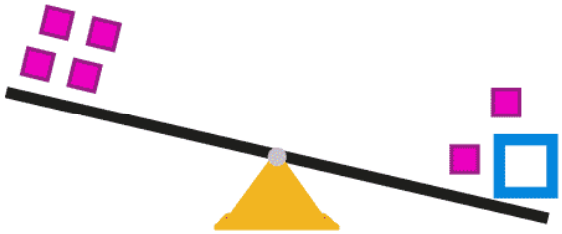

Inecuación:

g)

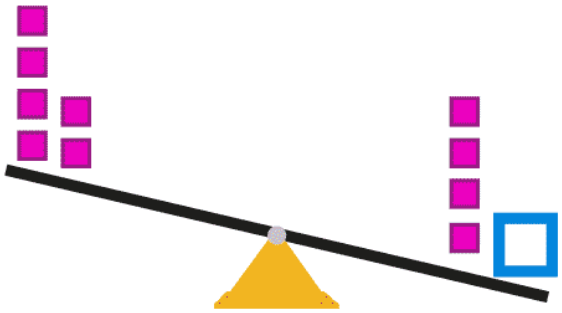

Inecuación: