nombre

curso fecha

JUEGO: EL VALOR DE LOS SIGNOS NAVIDEÑOS 1

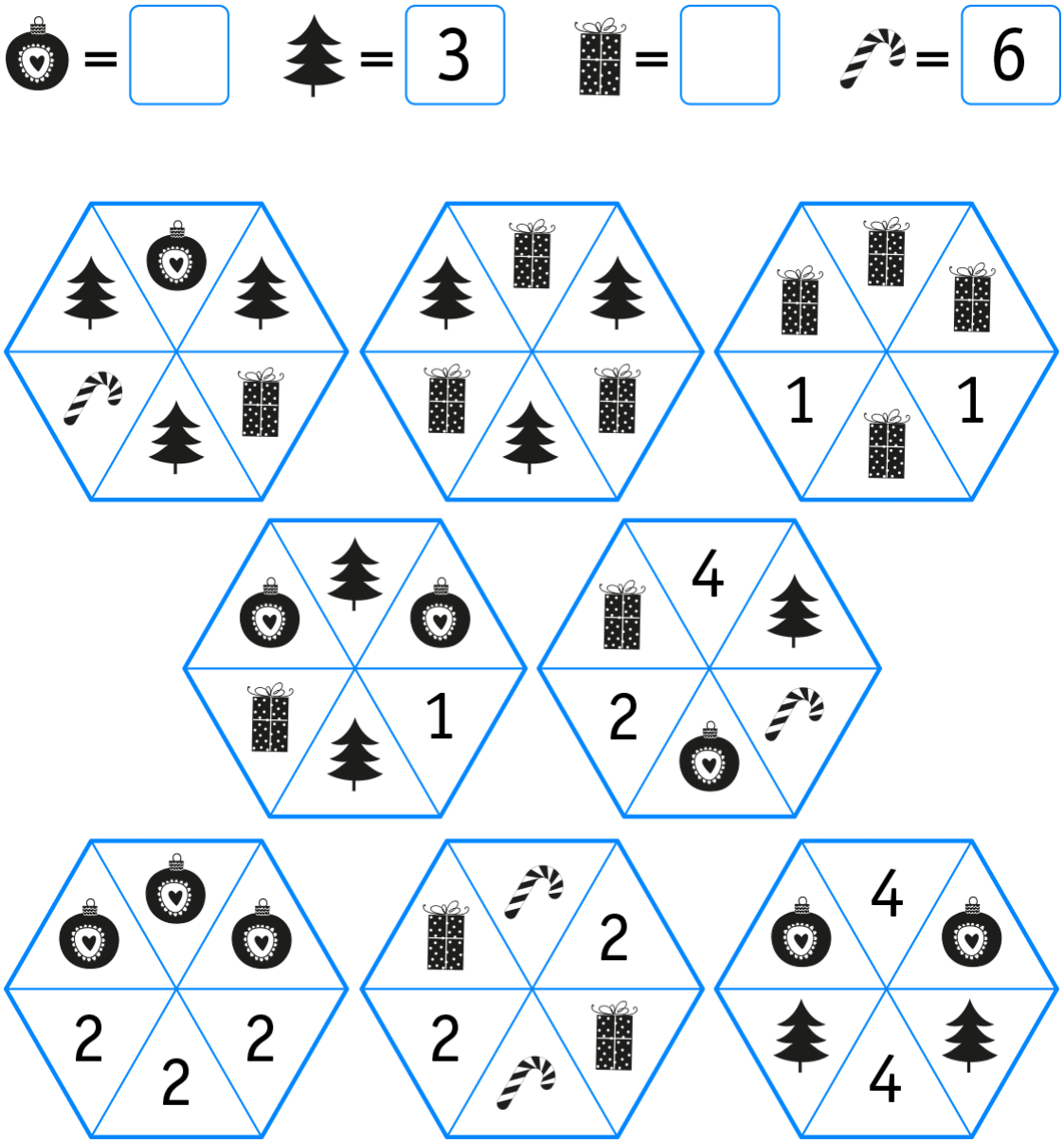

Sabiendo que un mismo signo representa siempre una misma cifra y si sumas estos signos en cada hexágono, da el mismo resultado, ¿puedes decir cuál es el valor de cada signo?

Elaborado por: Ministerio de Educación, Chile